Exercices Autocorrectifs « Je progresse »

Géométrie et Espace –CM1

JE PROGRESSE	COMPÉTENCE	CODE
GE12	Je trace des patrons de cubes.	

<u>Exercice 1 :</u> Trace le patron d'un cube. (*une arête = 4 carreaux)*

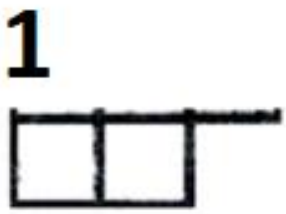

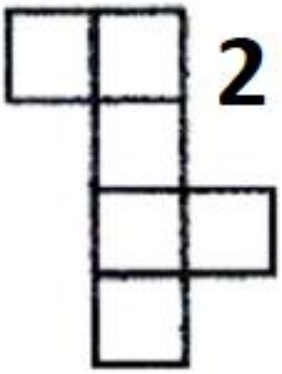

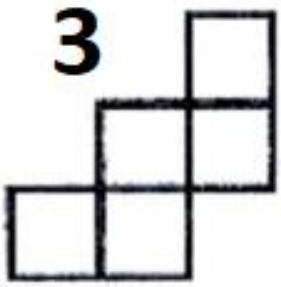

<u>Exercice 2 :</u> Pour chacun de ces patrons, dit s'il s'agit du patron d'un cube et explique pourquoi.

Patron n°1 :

_____

_____

Patron n°2 :

_____

_____

Patron n°3 :

_____

_____

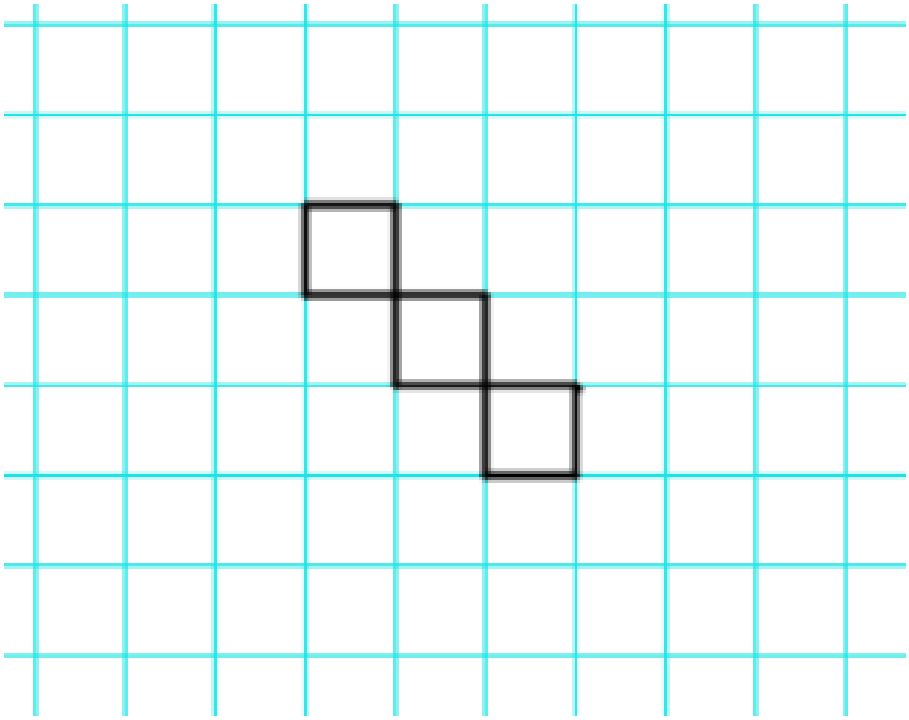

<u>Exercice 3 :</u> Complète le dessin pour que le patron soit juste.

Exercices Autocorrectifs « Je progresse »

Géométrie et Espace – CM1

JE PROGRESSE	COMPÉTENCE	CODE
GE12	Je trace des patrons de cubes.	

<u>Exercice 1 :</u> Trace le patron d'un cube. (*une arête = 3 carreaux*)

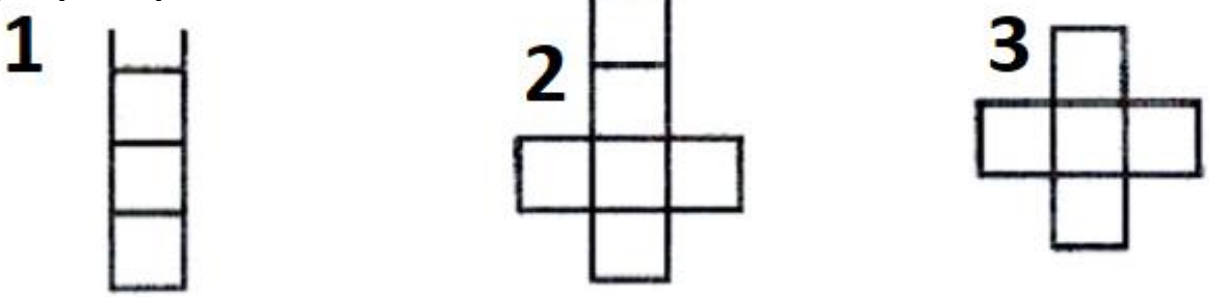

<u>Exercice 2 :</u> Pour chacun de ces patrons, dit s'il s'agit du patron d'un cube et explique pourquoi.

Patron n°1 :

_____

_____

Patron n°2 :

_____

_____

Patron n°3 :

_____

_____

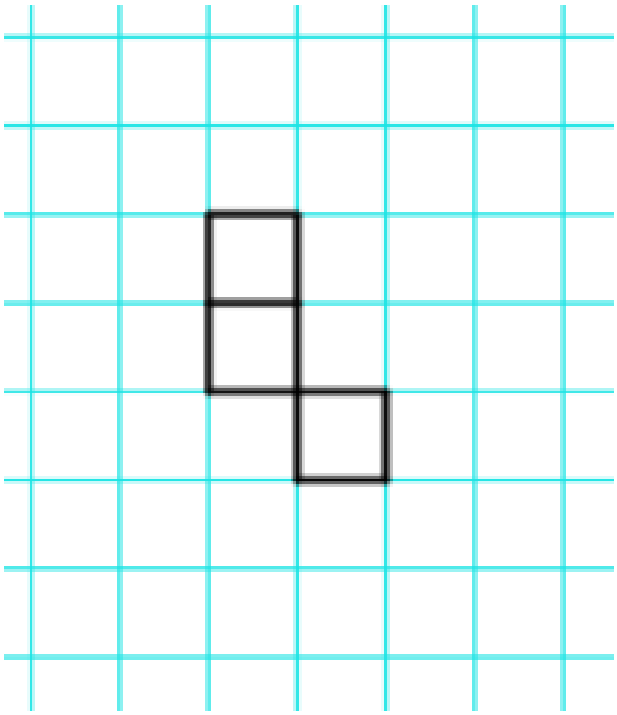

<u>Exercice 3 :</u> Complète le dessin pour que le patron soit juste.

Exercices « EVALUATION»

E

Géométrie et Espace – CM1

JE M'EVALUE	COMPÉTENCE	CODE
GE12	Je trace des patrons de cubes.	

Exercice 1

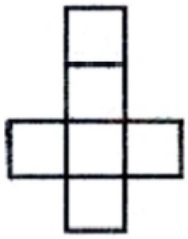

: Trace le patron d'un cube. (*une arête = 5 carreaux)*

Attention, il doit être différent de ce patron =>

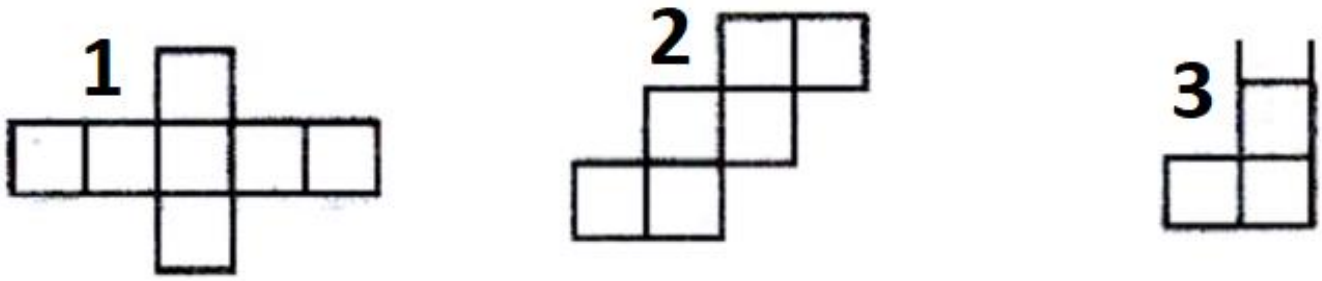

<u>Exercice 2 :</u> Pour chacun de ces patrons, dit s'il s'agit du patron d'un cube et explique pourquoi.

Patron n°1 :

_____

_____

Patron n°2 :

_____

_____

Patron n°3 :

_____

_____

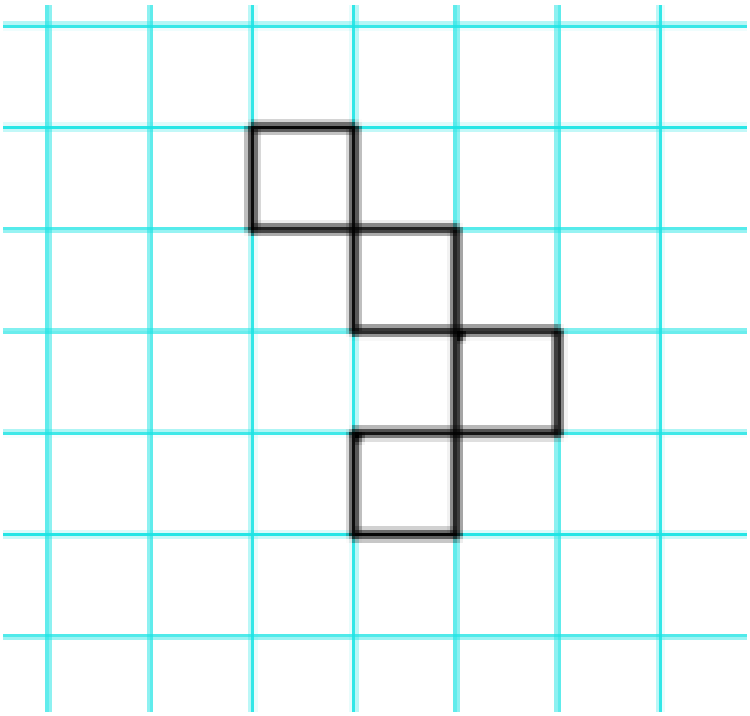

<u>Exercice 3 :</u> Complète le dessin pour que le patron soit juste.